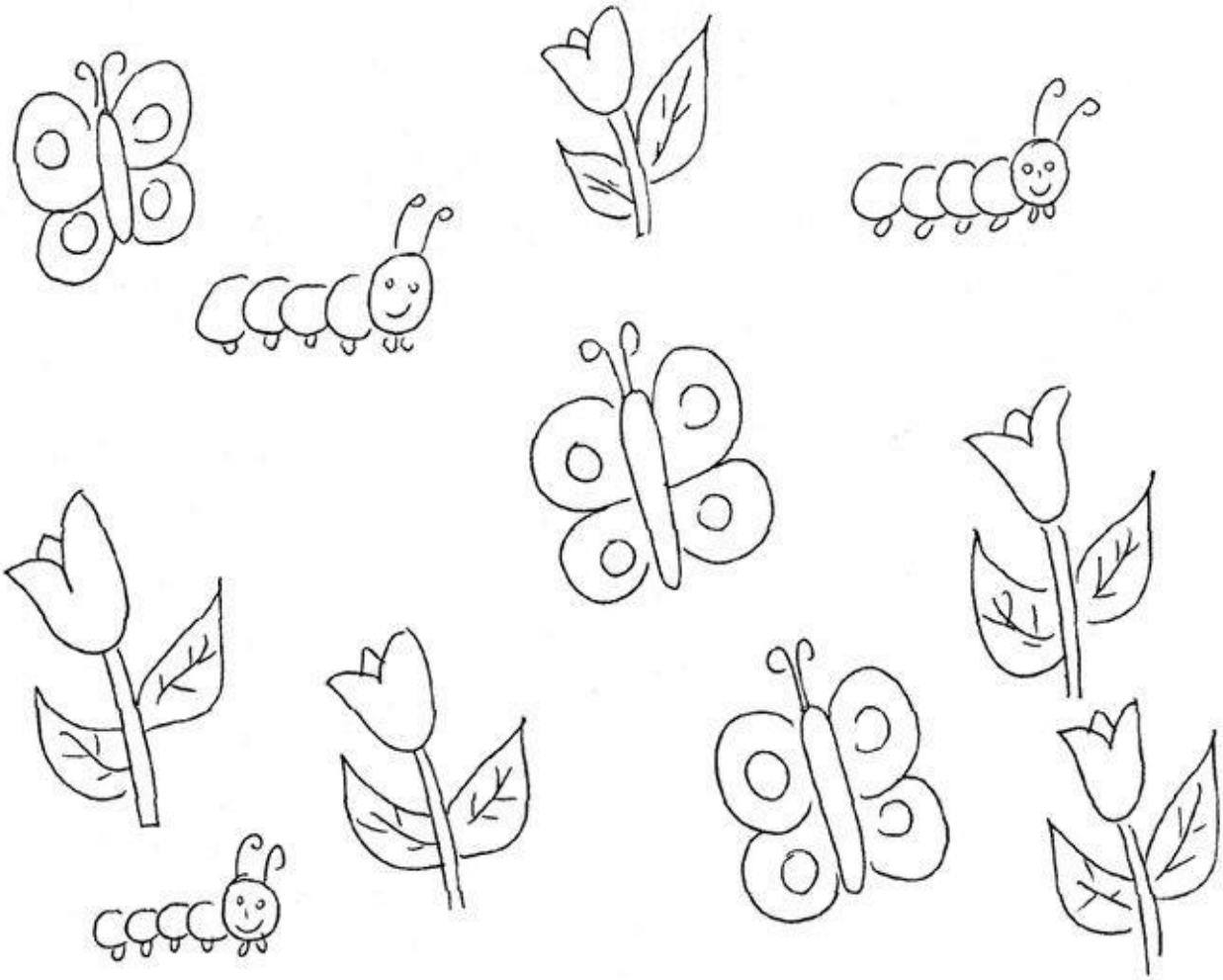

Colora un quadratino per ogni elemento
Qual è il gruppo più numeroso?